ÉCRIS LE CHIFFRE QUI CORRESPOND À LA QUANTITÉ D'HIPPOPOTAMES

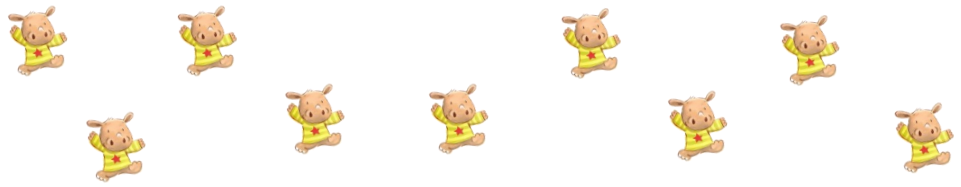	_ _ _ _ _ _
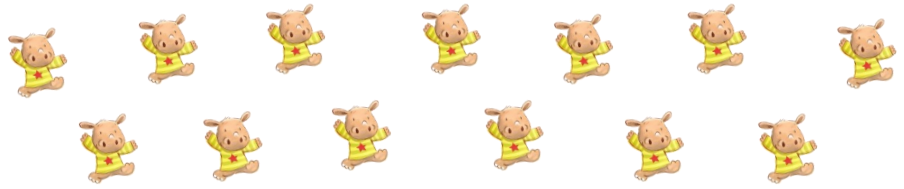	_ _ _ _ _ _
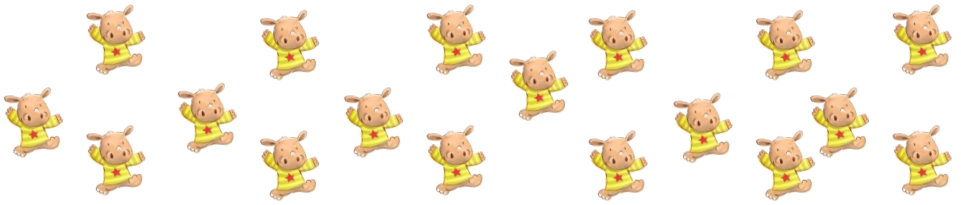	_ _ _ _ _ _
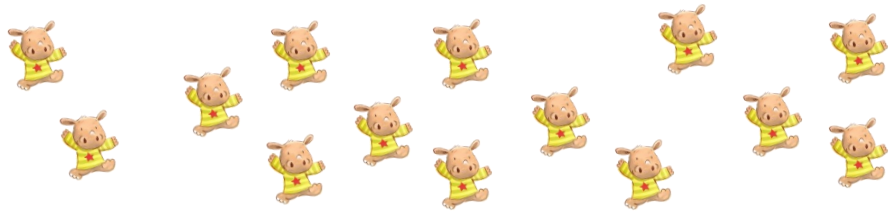	_ _ _ _ _ _
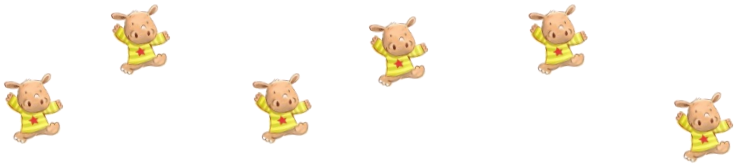	_ _ _ _ _ _
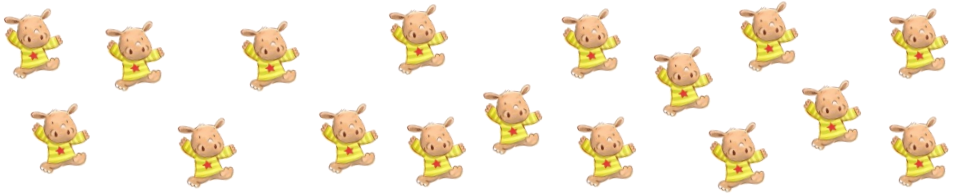	_ _ _ _ _ _
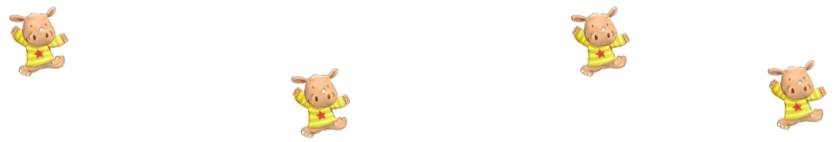	_ _ _ _ _ _

Maîtresse Lunicole